0

صفر

◀ عد الأصابع

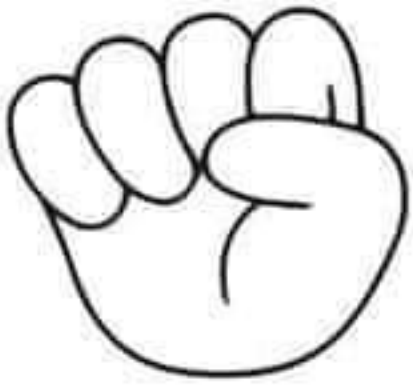

◀ أخطط الرقم 0

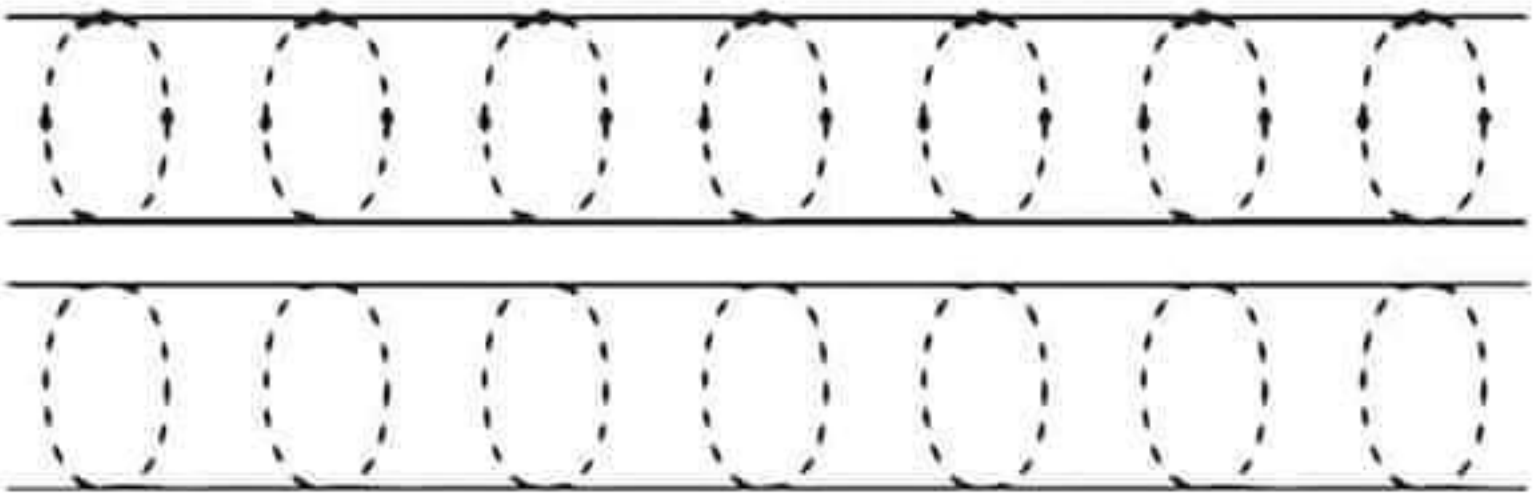

◀ كم عدد حبات الحلوى الموجودة داخل الصحن؟

ارسم ولون

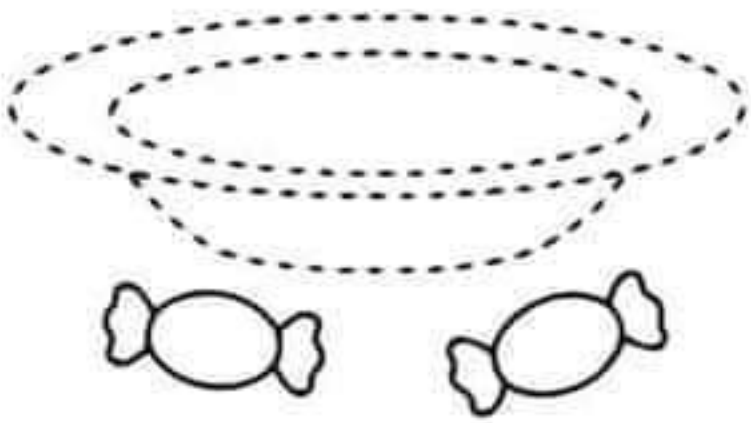

◀ ابحث عن 0 ولونه

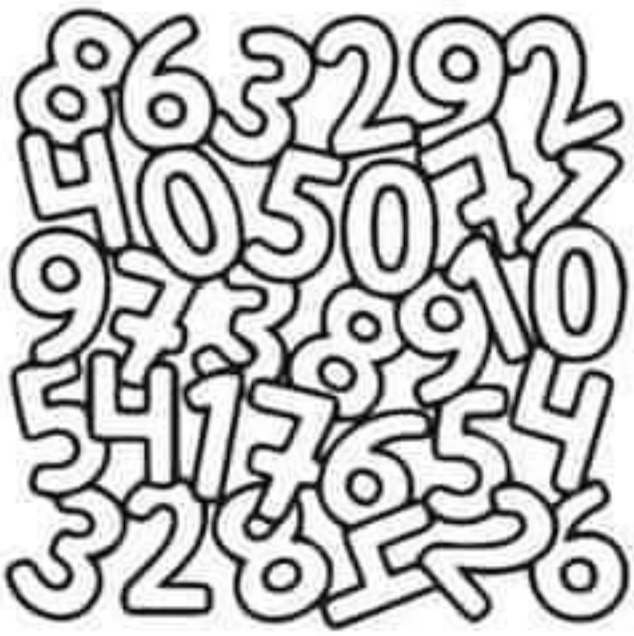

◀ اكتب الرقم الناقص

9 8 7 6 5 4 3 2 1 _

1 واحد

◀ عد الأصابع

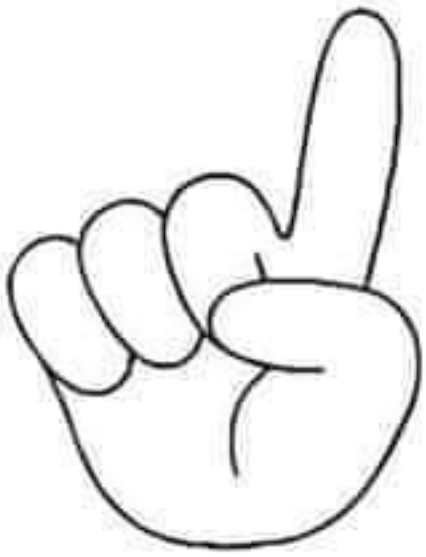

◀ أخطط الرقم 1

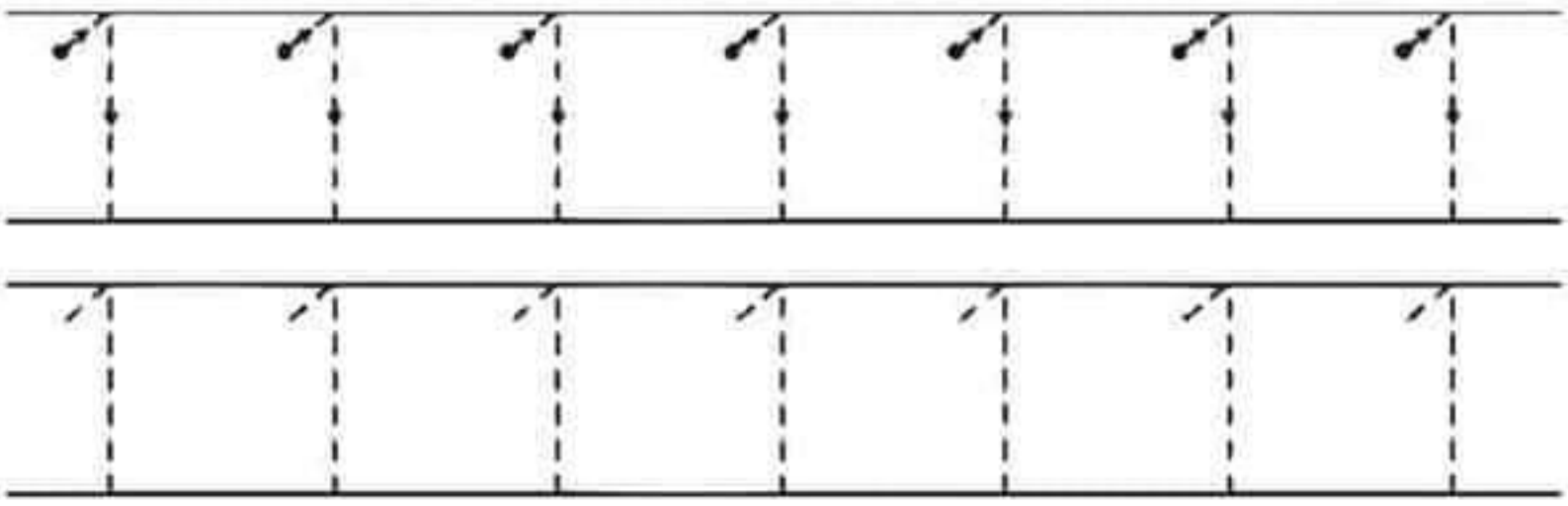

◀ كم عدد المرايا؟
ارسم ولون

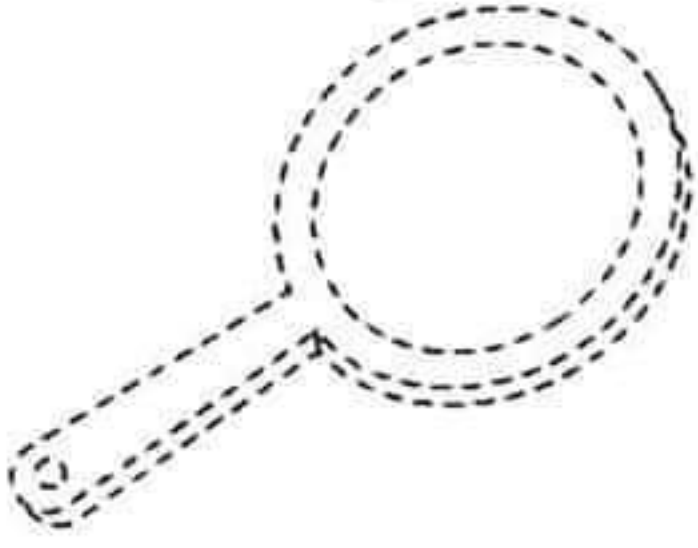

◀ ابحث عن 1 ولونه

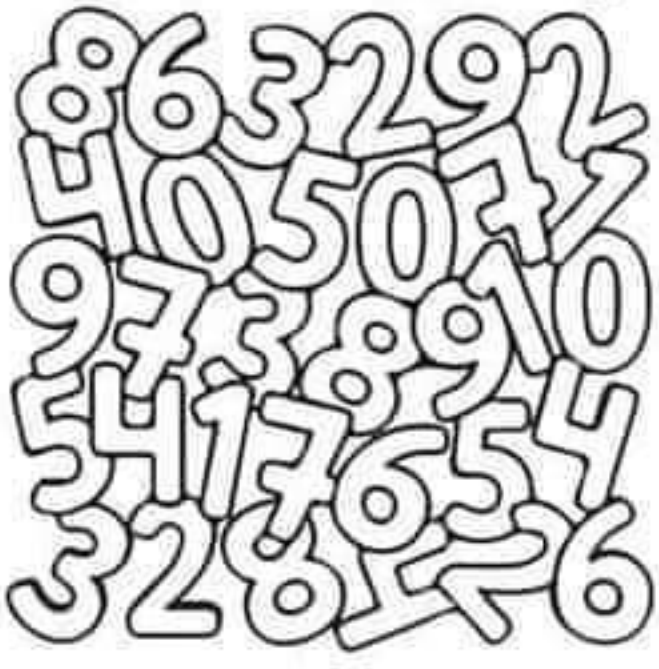

◀ اكتب الرقم الناقص

0 __ 2 3 4 5 6 7 8 9

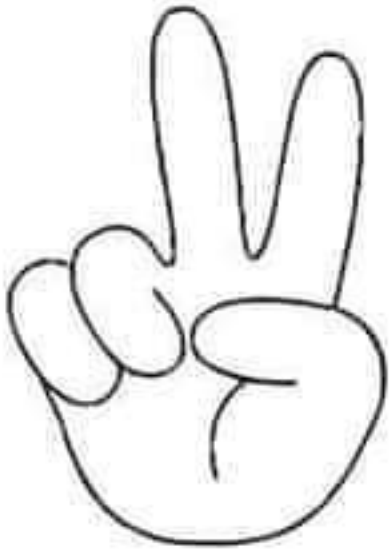

◀ عد الأصابع

2

اثنان

◀ أخطط الرقم 2

◀ كم عدد الأرجل ؟
ارسم ولون

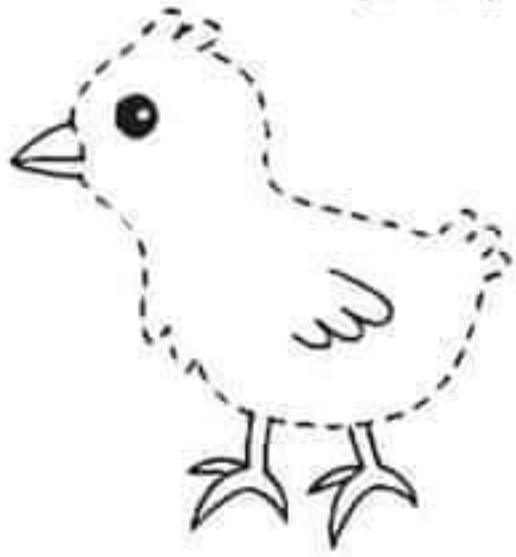

◀ ابحث عن 2 ولونه

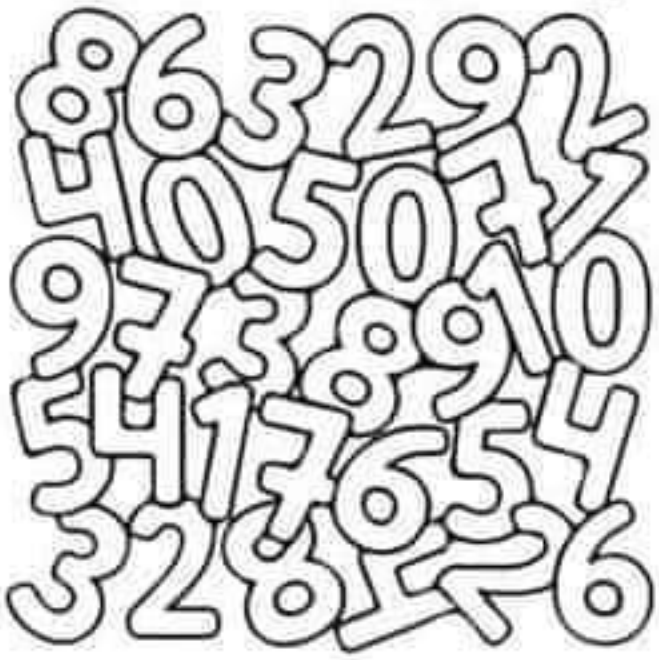

◀ اكتب الرقم الناقص ◀

0 1 __ 3 4 5 6 7 8 9

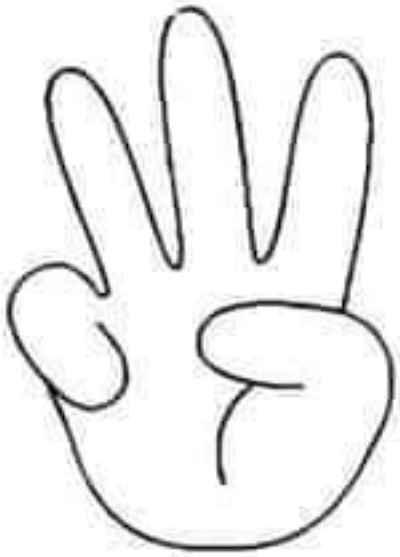

◀ عد الأصابع

3

ثلاثة

◀ أخطط الرقم 3

◀ كم عدد الأزهار؟
ارسم ولون

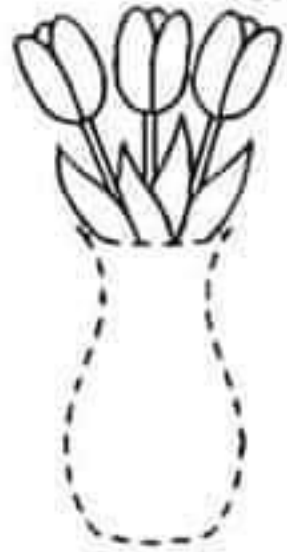

◀ ابحث عن 3 ولونه

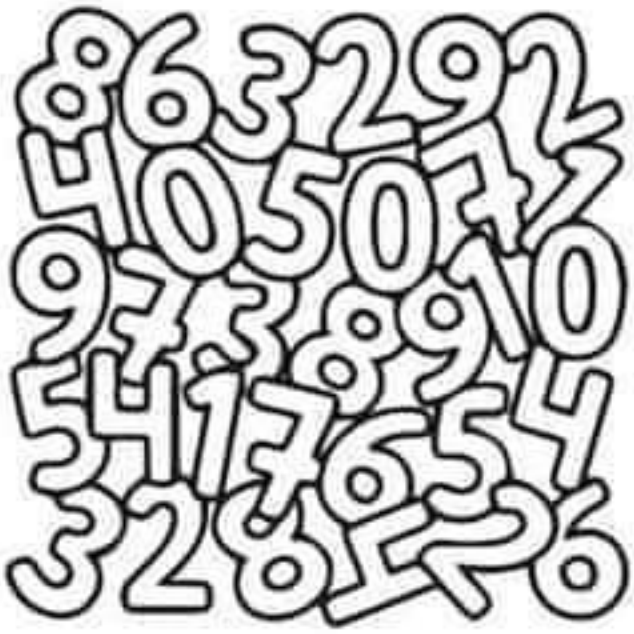

◀ اكتب الرقم الناقص

0 1 2 __ 4 5 6 7 8 9

4

أربعة

◀ عد الأصابع

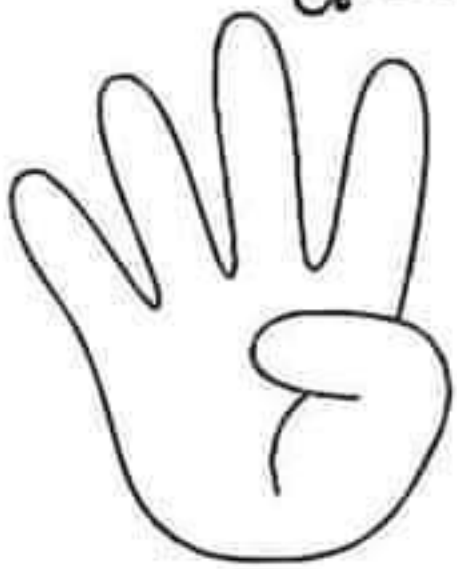

◀ أخطط الرقم 4

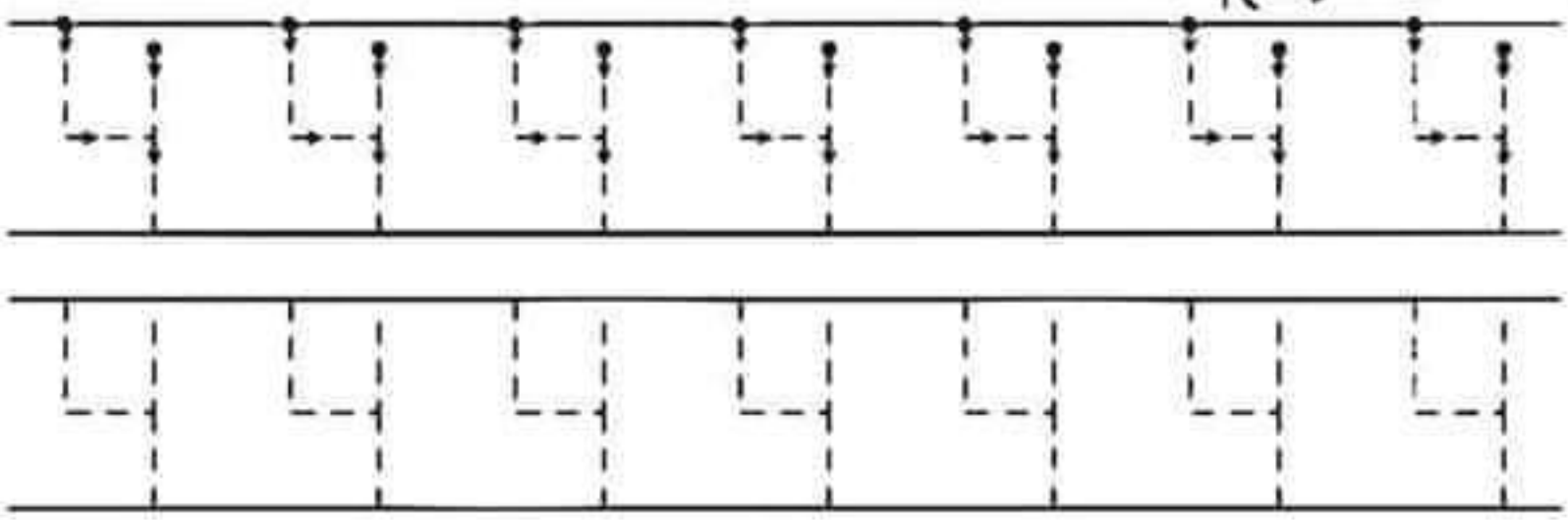

◀ أحسب عدد النحلات؟
ارسم ولون

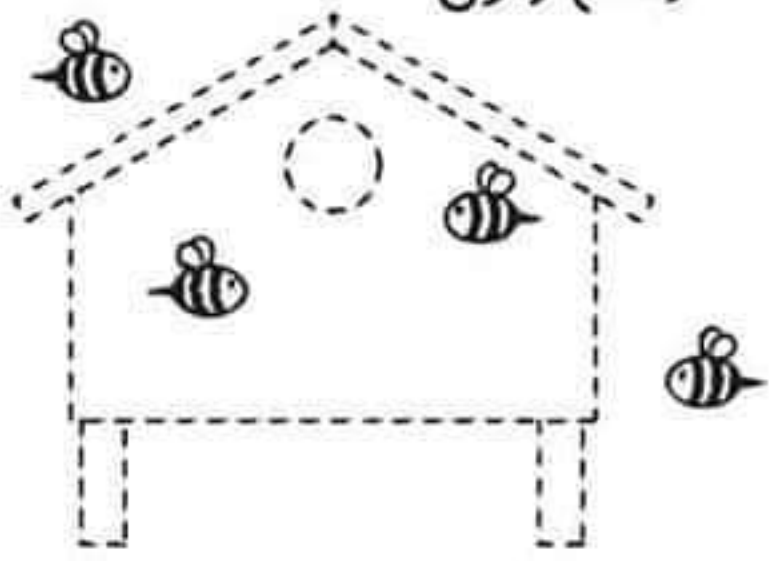

◀ ابحث عن 4 ولونه

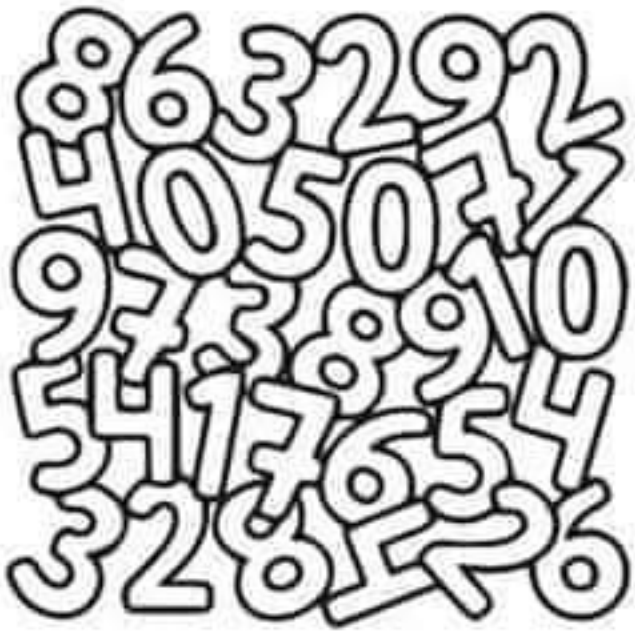

◀ اكتب الرقم الناقص

0 1 2 3 __ 5 6 7 8 9

5 خمسة

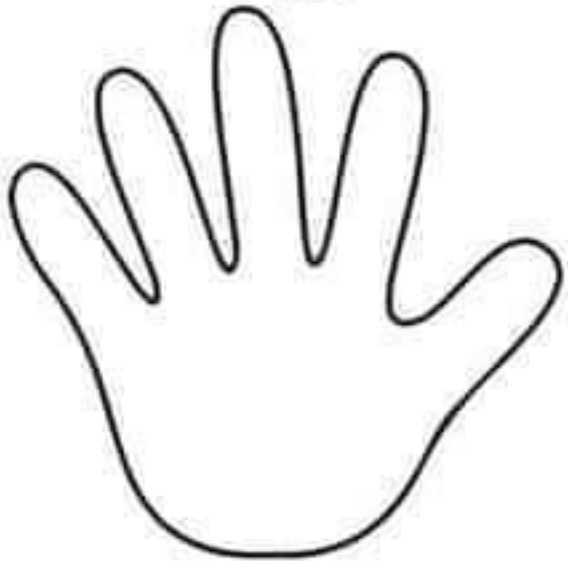

◀ عد الأصابع

◀ أخطط الرقم 5

5 5 5 5 5 5 5

5 5 5 5 5 5 5

◀ أحسب عدد البذور؟
ارسم ولون

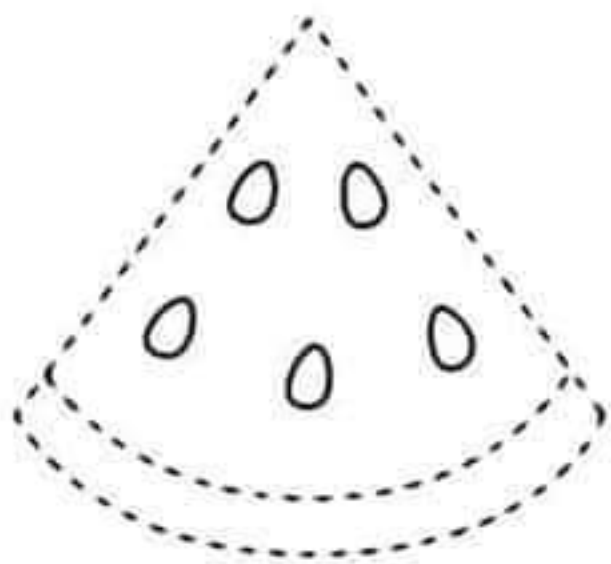

◀ ابحث عن 5 ولونه

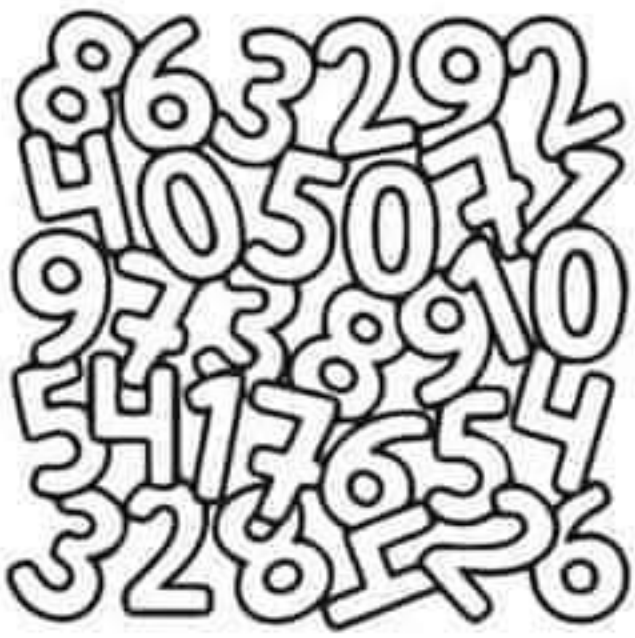

◀ اكتب الرقم الناقص

0 1 2 3 4 _ 6 7 8 9

◀ عد الأصابع

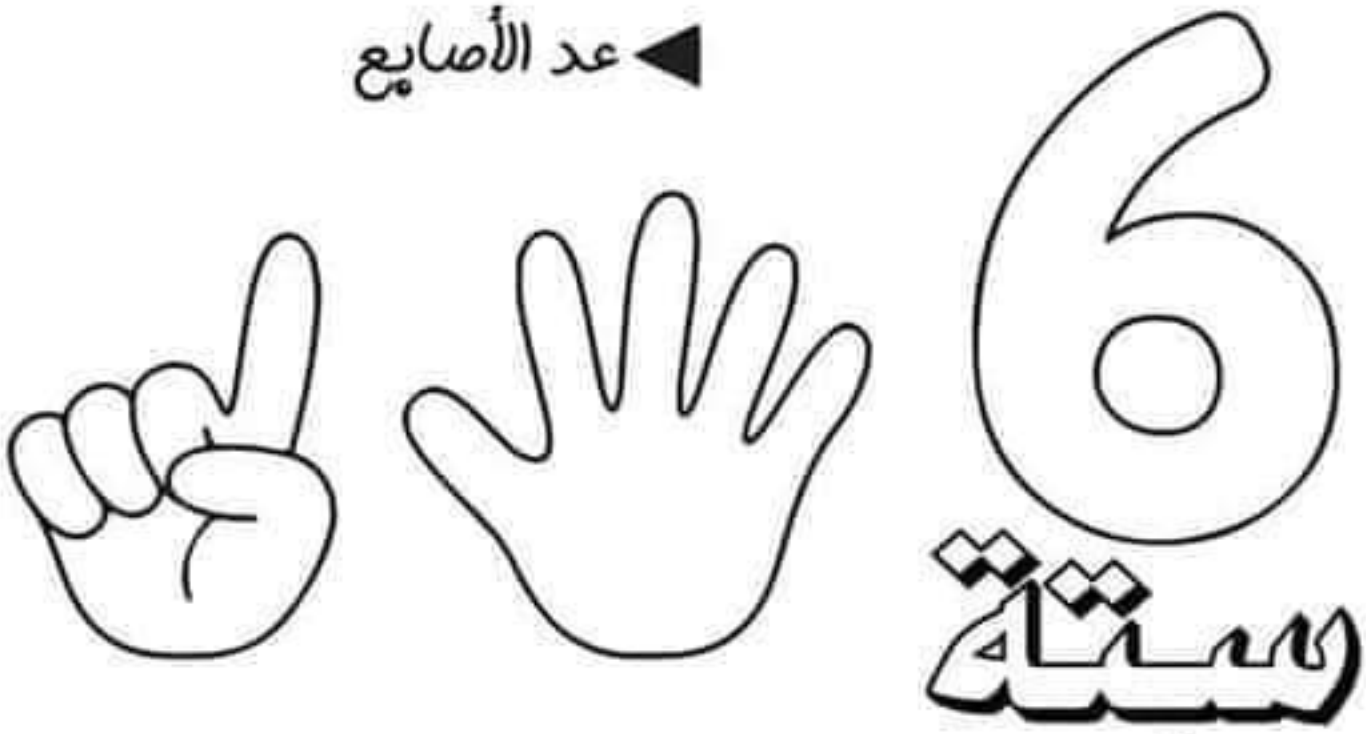

◀ أخطط الرقم 6

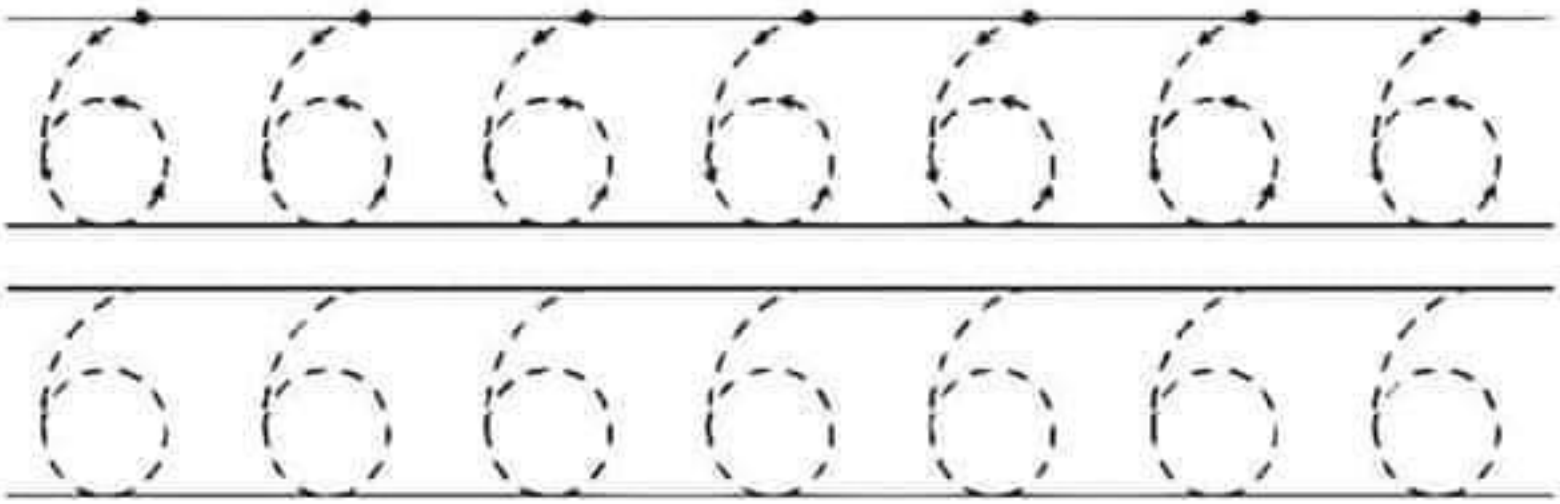

◀ أحسب عدد الأسماك؟
ارسم ولون

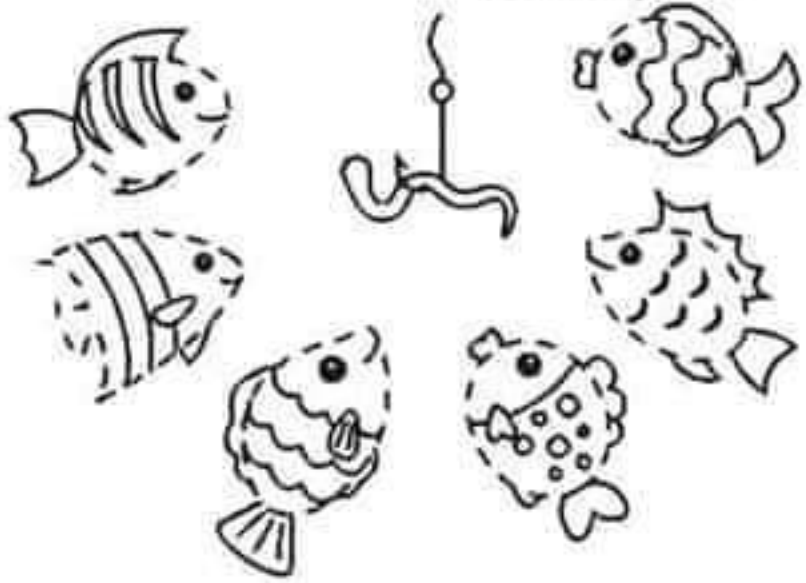

◀ ابحث عن 6 ولونه

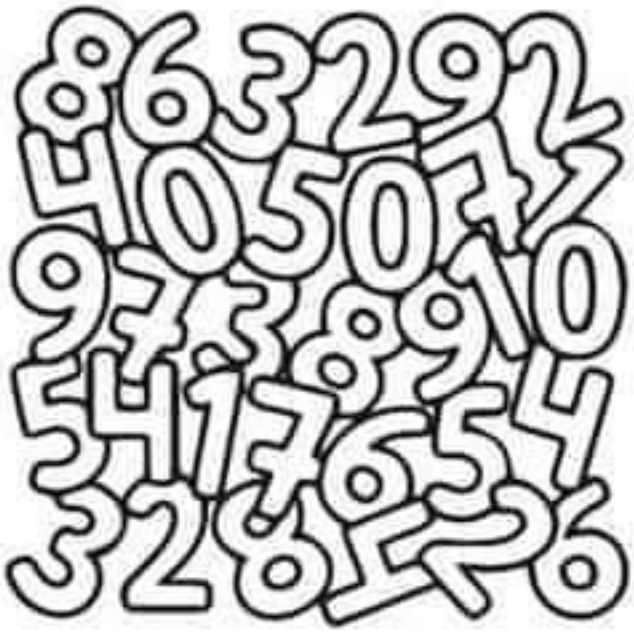

◀ اكتب الرقم الناقص

0 1 2 3 4 5 __ 7 8 9

سبعة 7

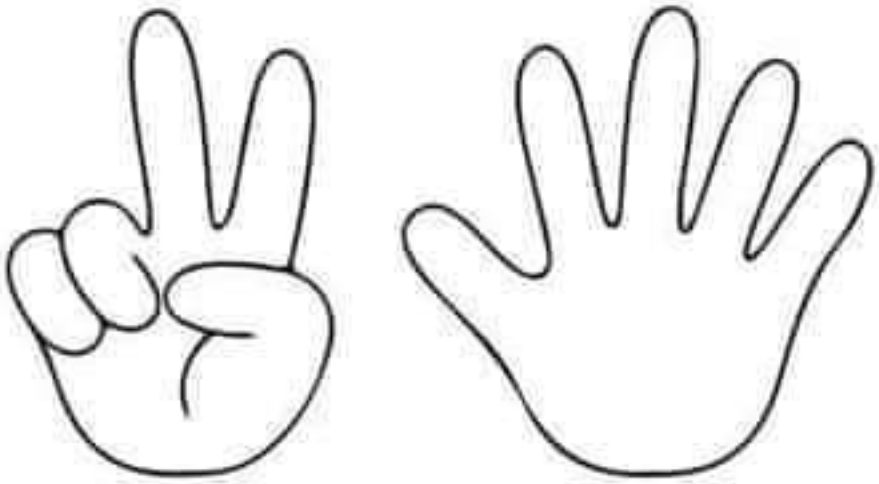

◀ عد الأصابع

◀ أخطط الرقم 7

◀ أحسب عدد النقاط ؟
ارسم ولون

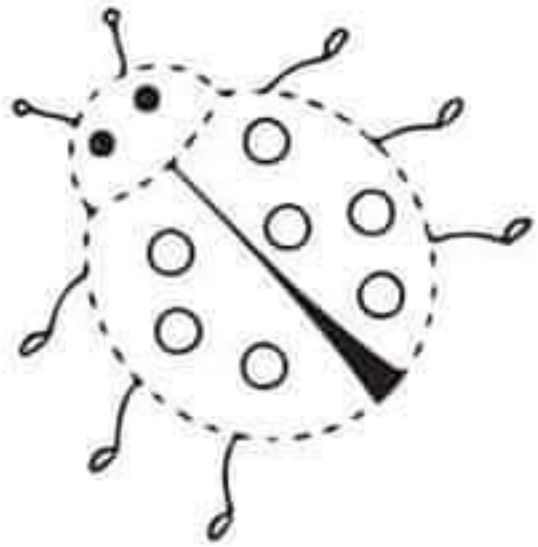

◀ ابحث عن 7 ولونه

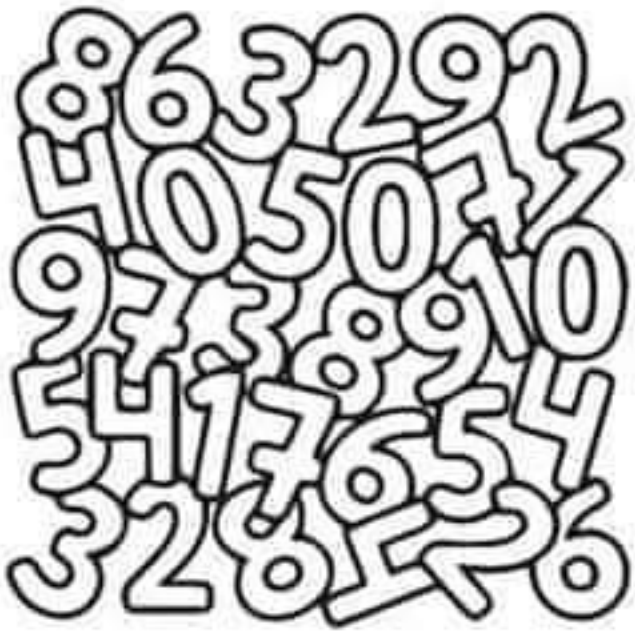

◀ اكتب الرقم الناقص

0 1 2 3 4 5 6 _ 8 9

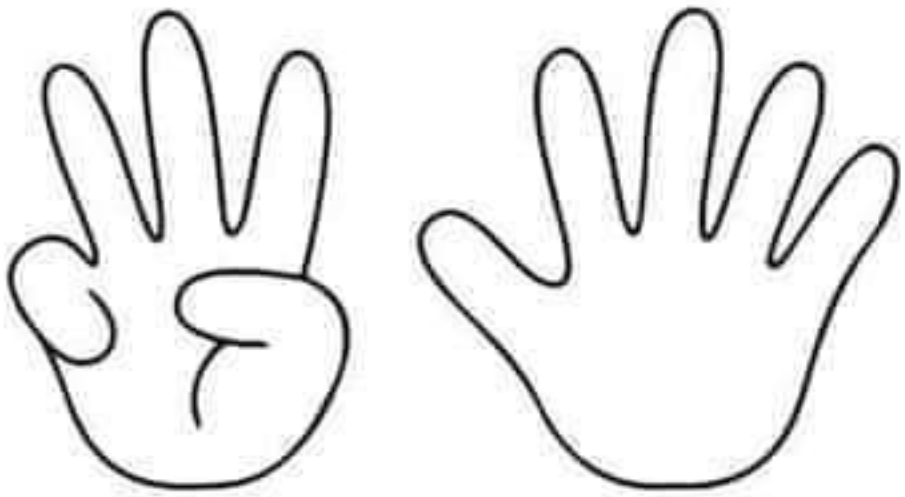

◀ عد الأصابع

8

ثمانية

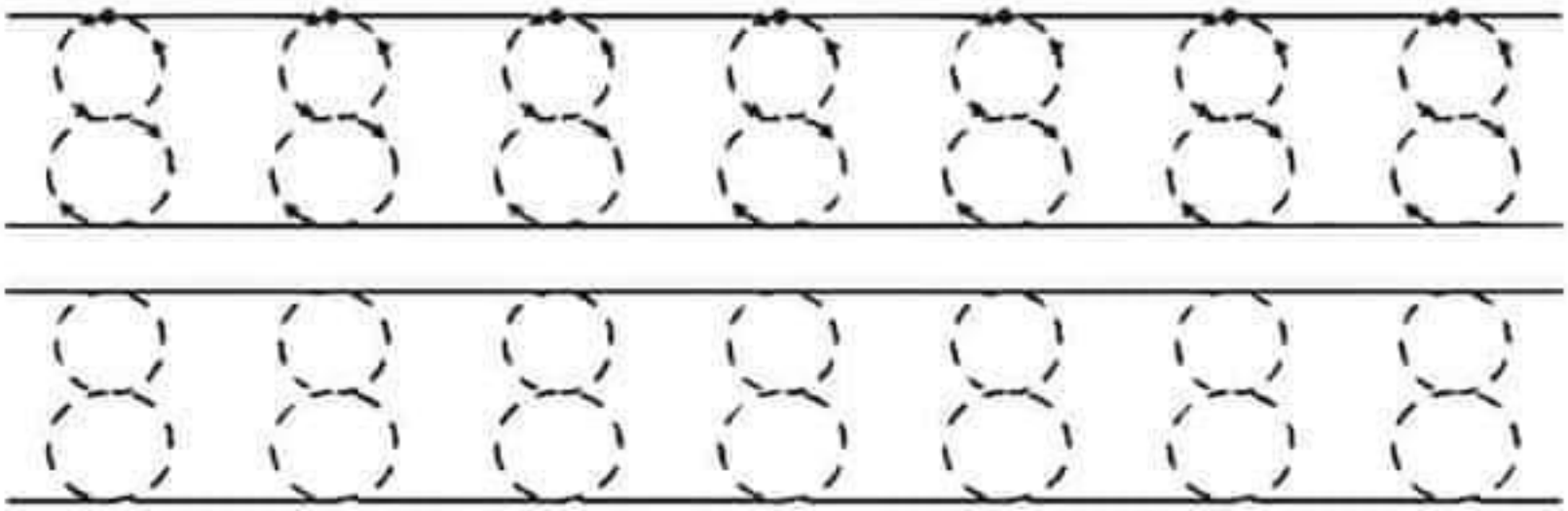

◀ أخطط الرقم 8

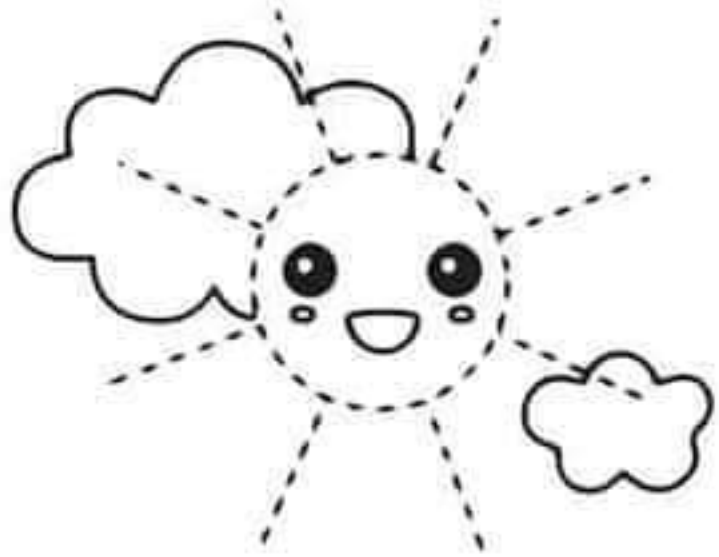

◀ أحسب عدد أشعة الشمس ؟

◀ ابحث عن 8 ولونه

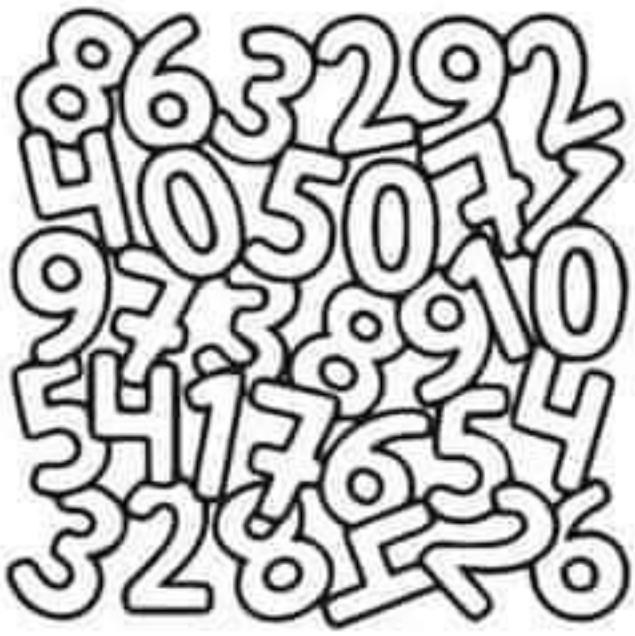

ارسم ولون

◀ اكتب الرقم الناقص

0 1 2 3 4 5 6 7 _ 9

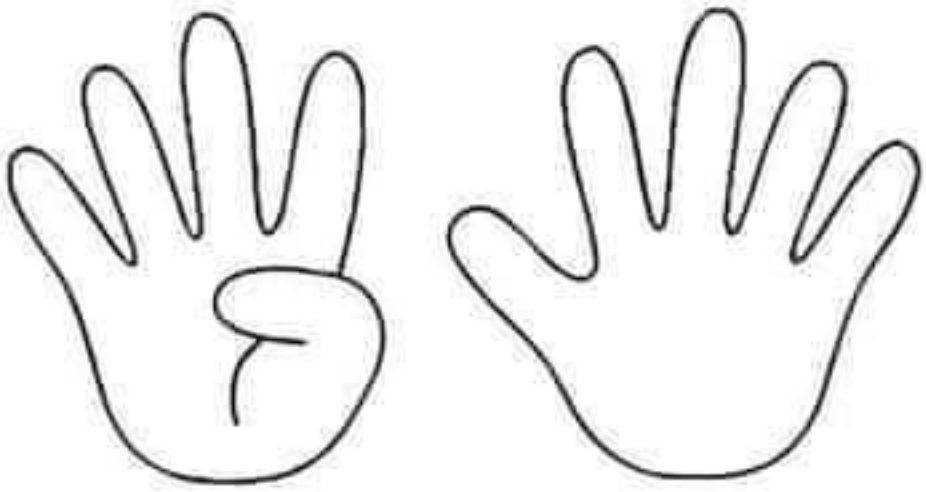

◀ عد الأصابع

9 تسعة

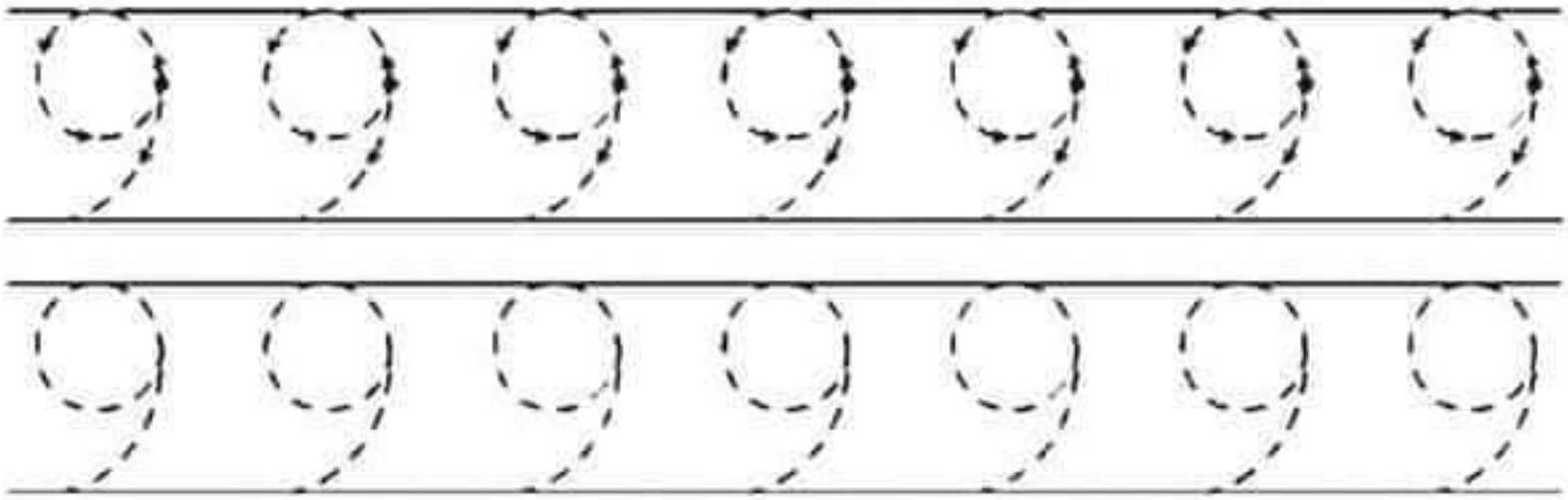

◀ أخطط الرقم 9

◀ أحسب عدد التفاح ؛
ارسم ولون

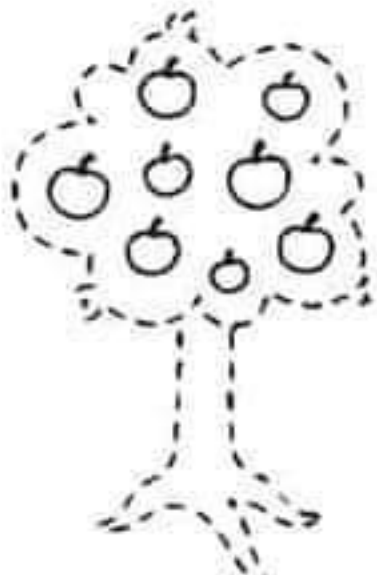

◀ ابحث عن 9 ولونه

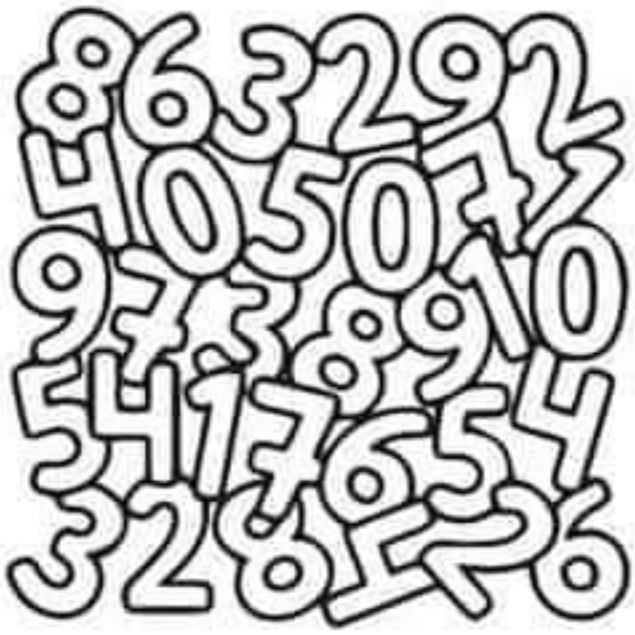

◀ اكتب الرقم الناقص

0 1 2 3 4 5 6 7 8 __